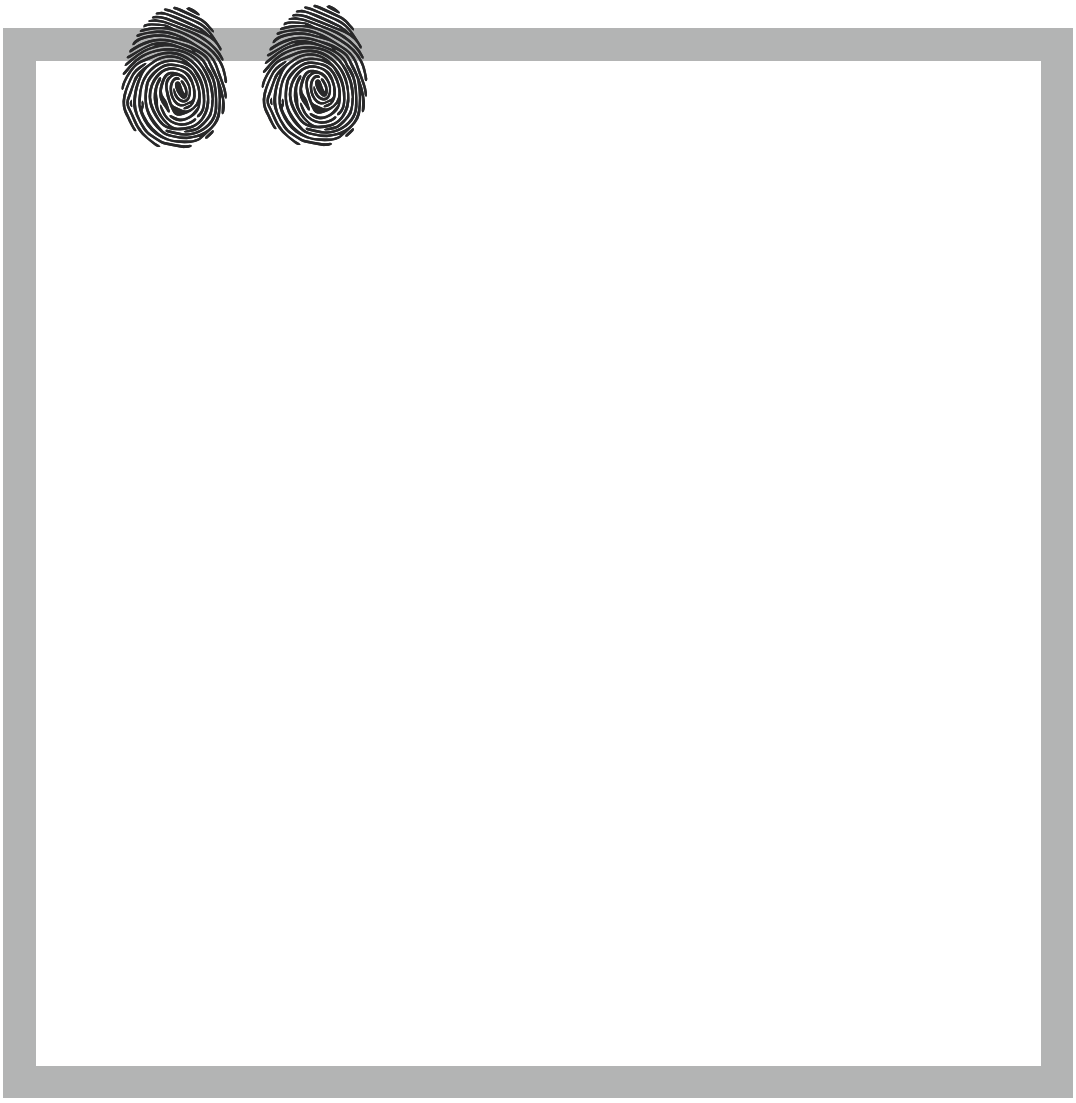

قم بطباعة أصبعك حول المربع وانت تكرر أسمه

مربع

مربع

مربع

مربع

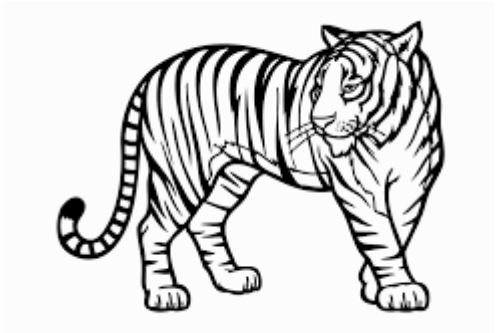

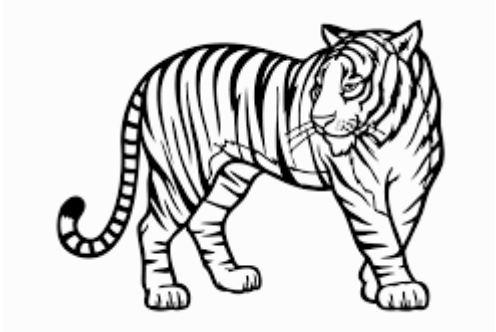

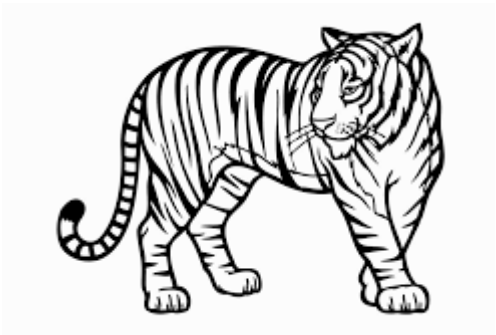

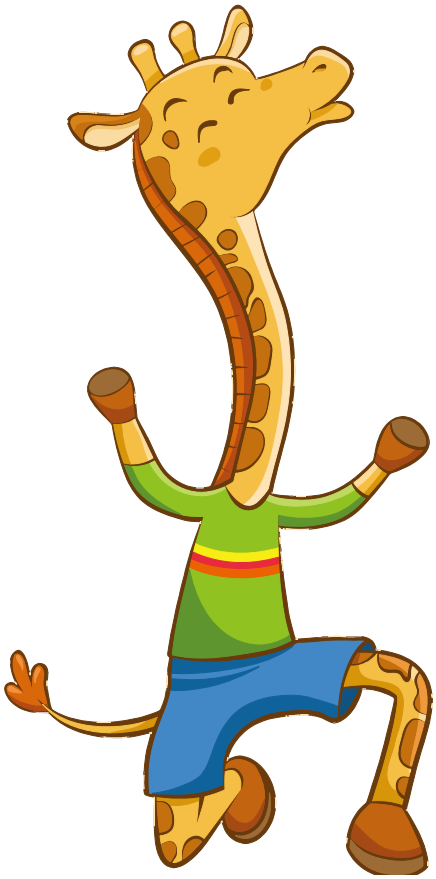

أرسم المربعات وحاول ان تعرف كم عدد أضلاع المربع

أرسم المربع وعد عدد أضلاعة

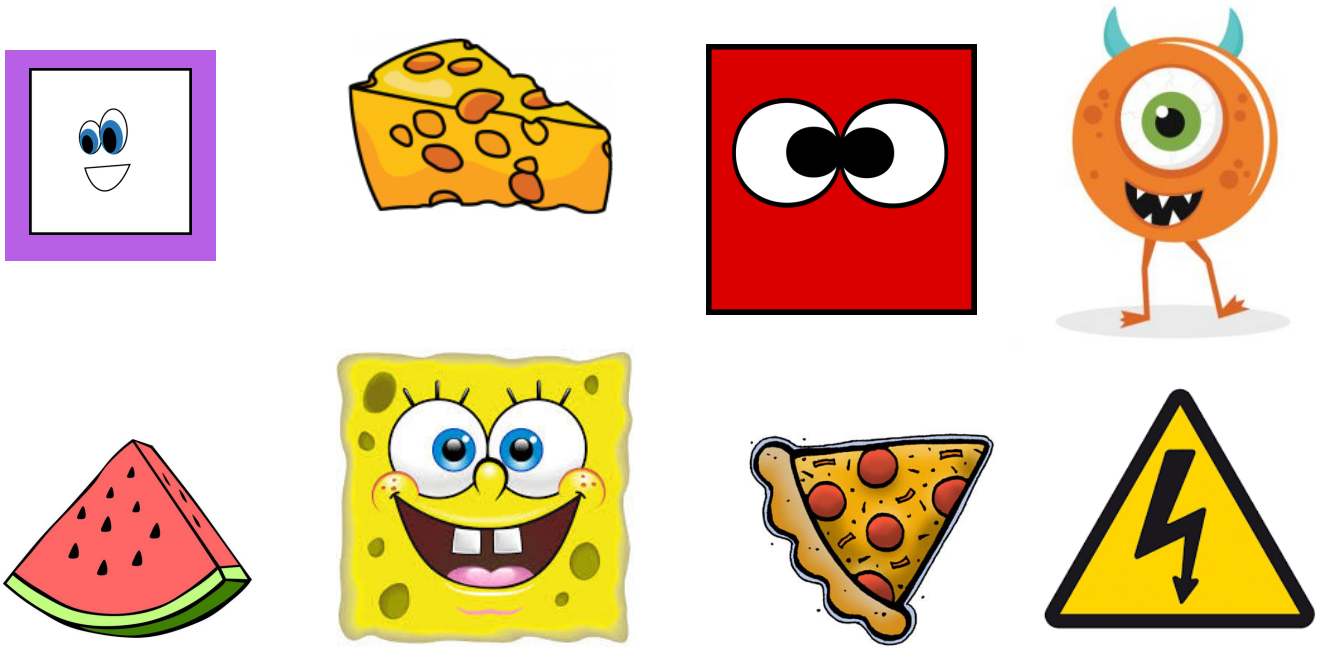

المربعات تحاول الأختباء حاول ان تجدها